МУНИЦИПАЛЬНОЕ БЮДЖЕТНОЕ ДОШКОЛЬНОЕ ОБРАЗОВАТЕЛЬНОЕ УЧРЕЖДЕНИЕ «ЦЕНТР РАЗВИТИЯ РЕБЁНКА – ДЕТСКИЙ САД №1 БЕЛОГЛИНСКОГО РАЙОНА

ЦИФРОВЫЕ ТЕХНОЛОГИИ В МАТЕМАТИЧЕСКОМ РАЗВИТИИ.

(занимательтная математика)

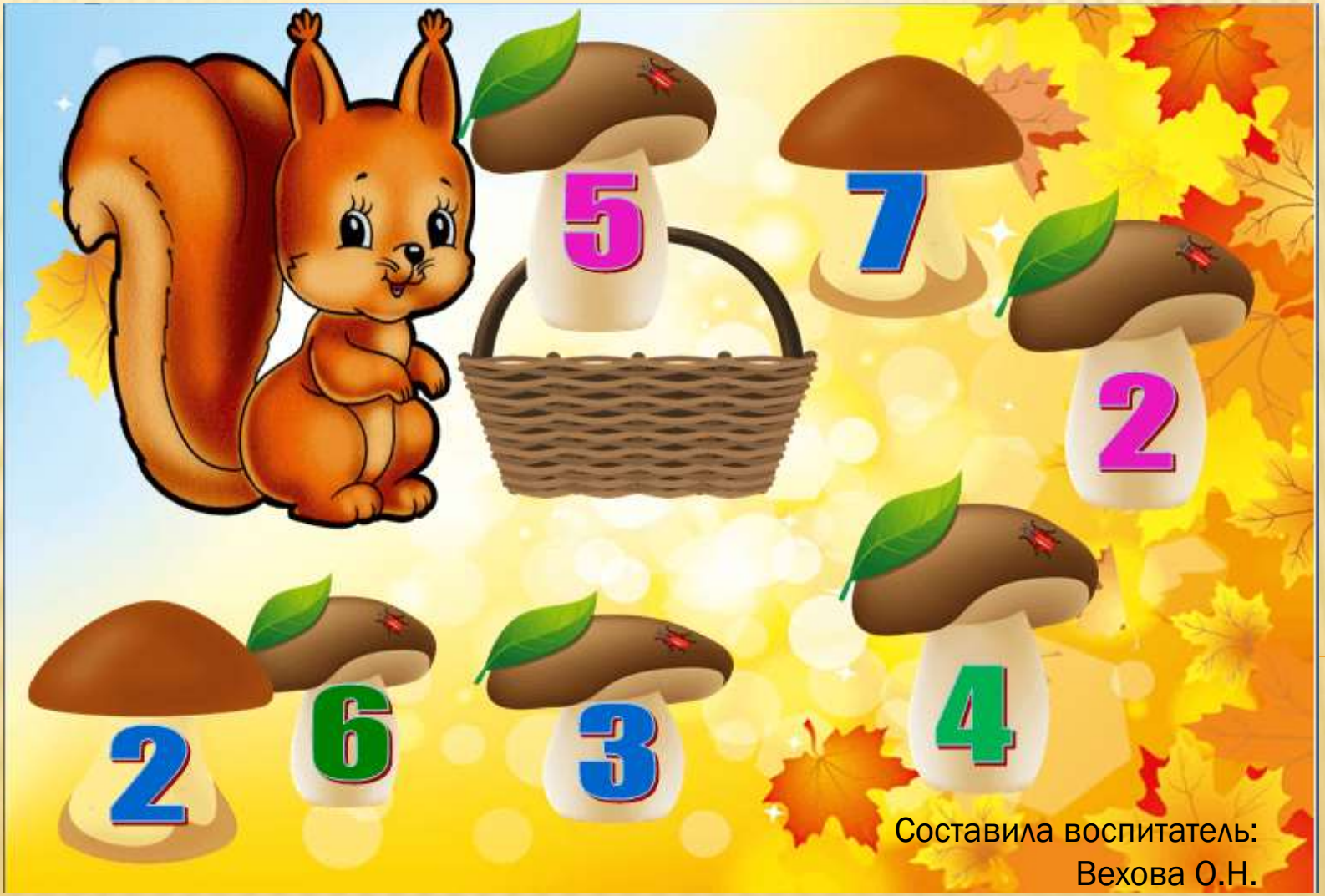

Составила воспитатель:
Вехова О.Н.

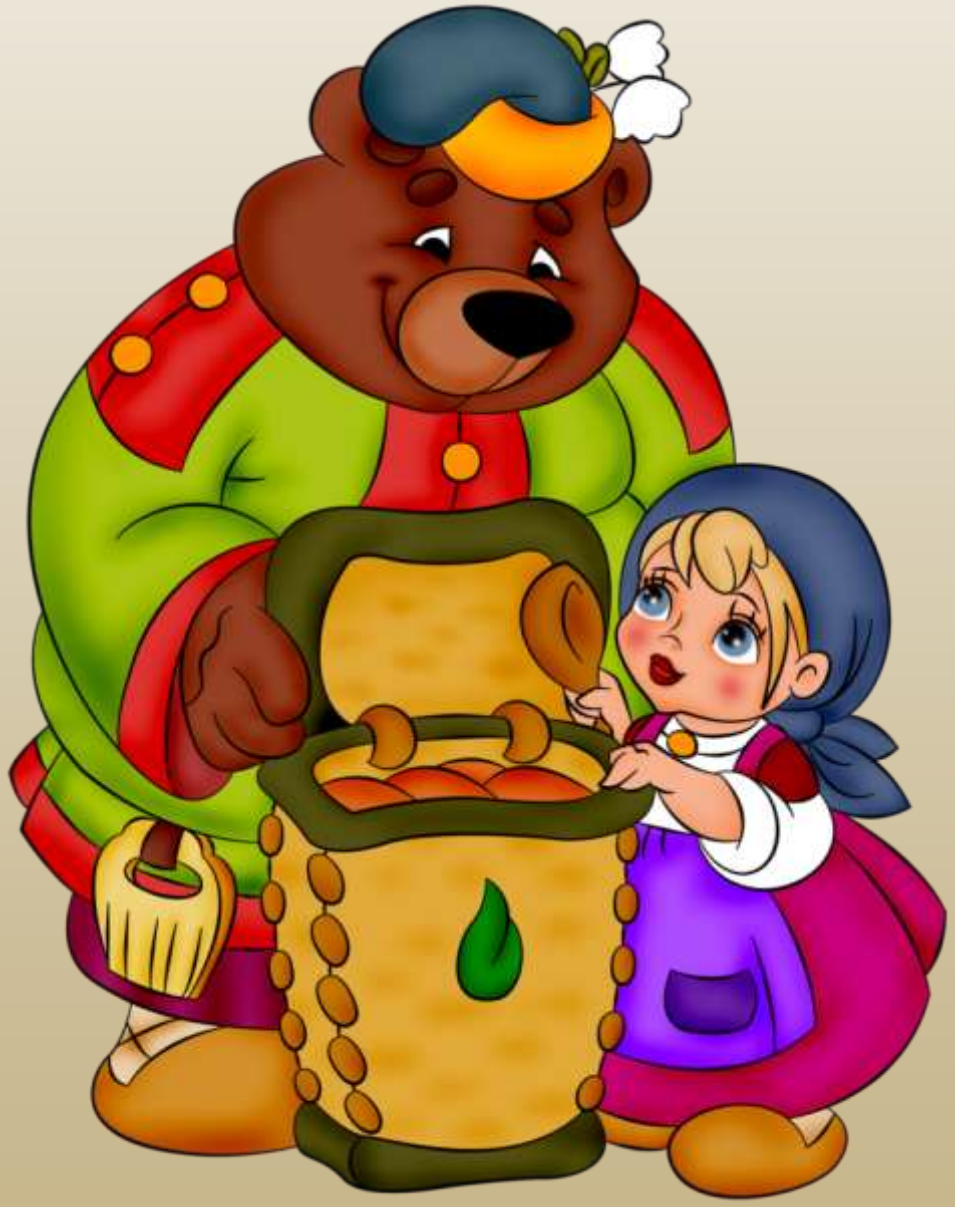

1

2

3

4

5

?

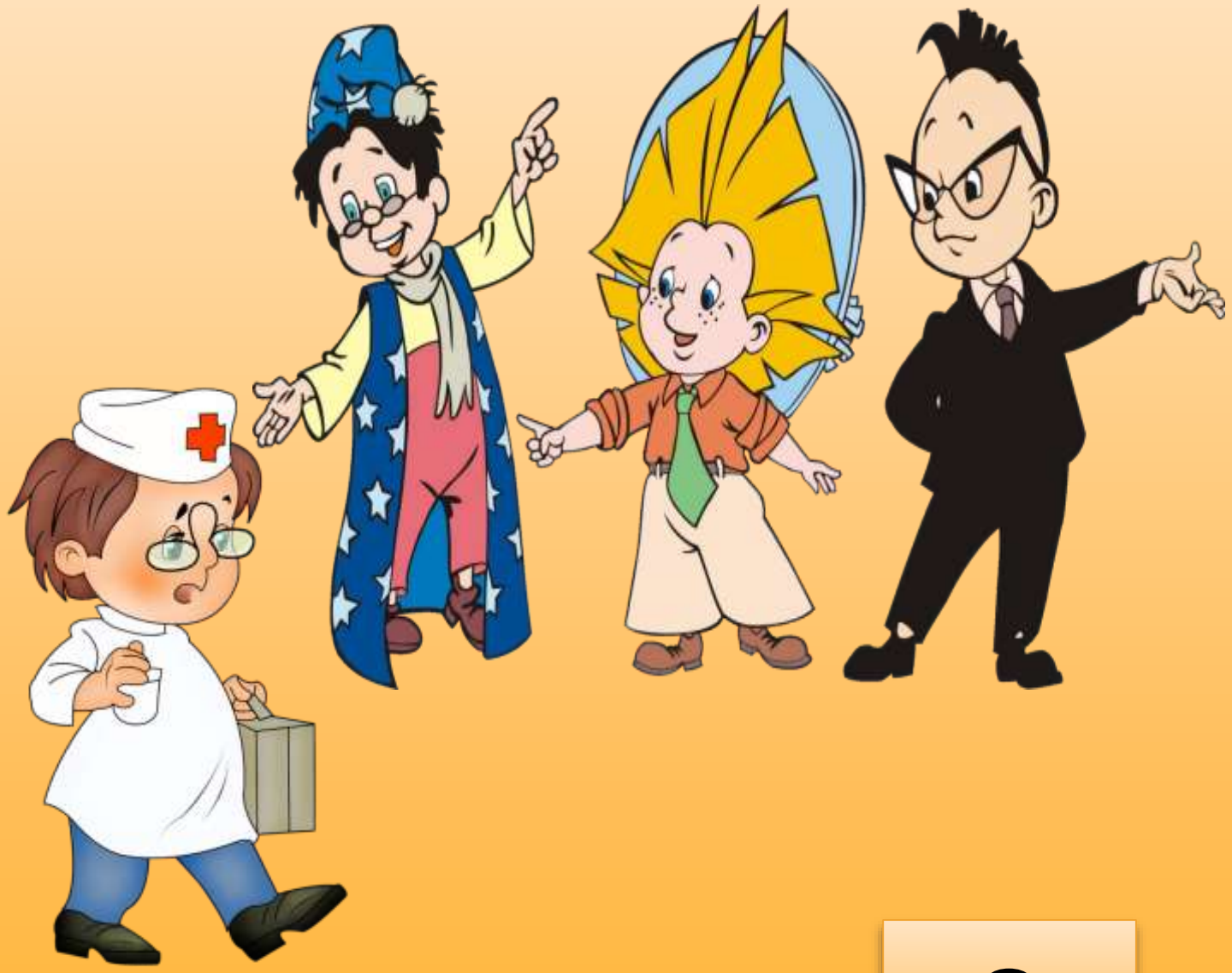

1

2

3

4

5

?

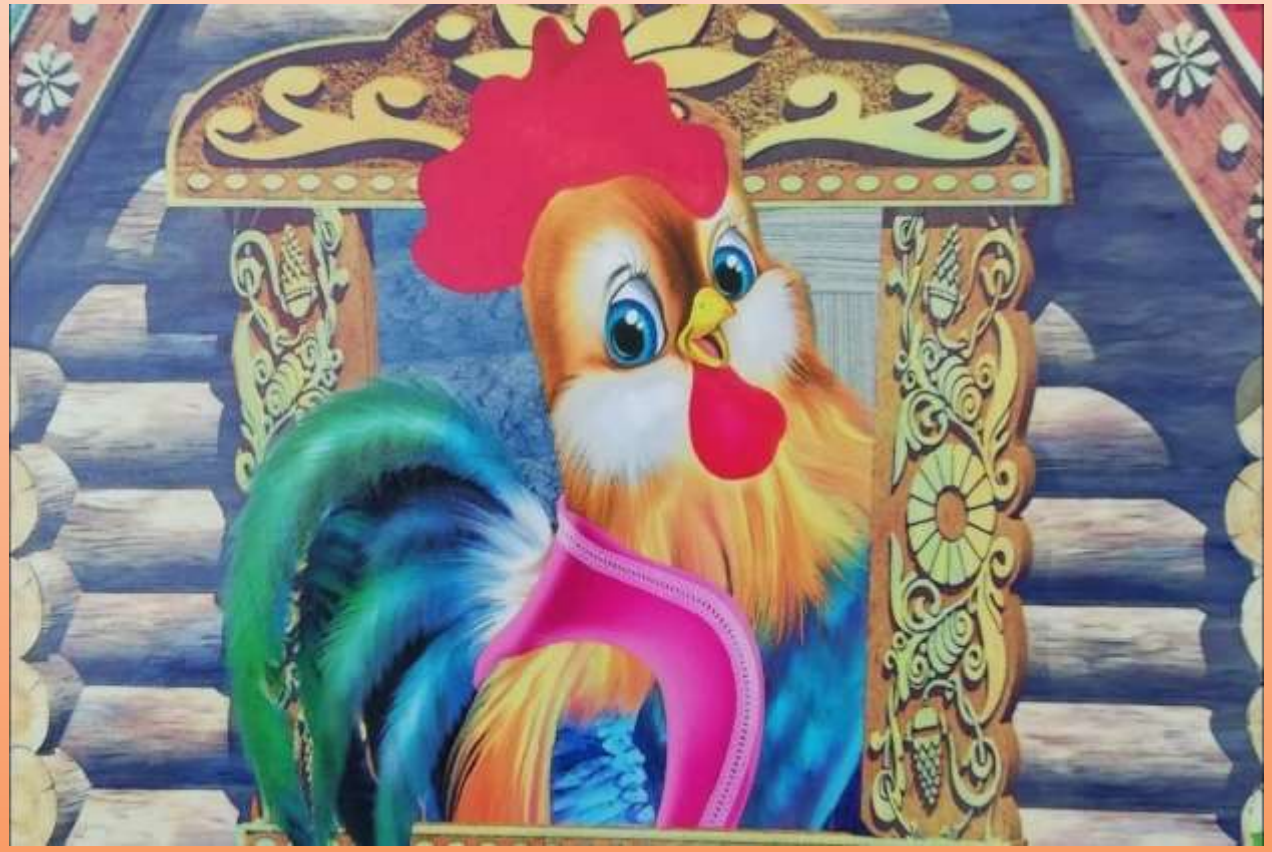

1

2

3

4

5

?

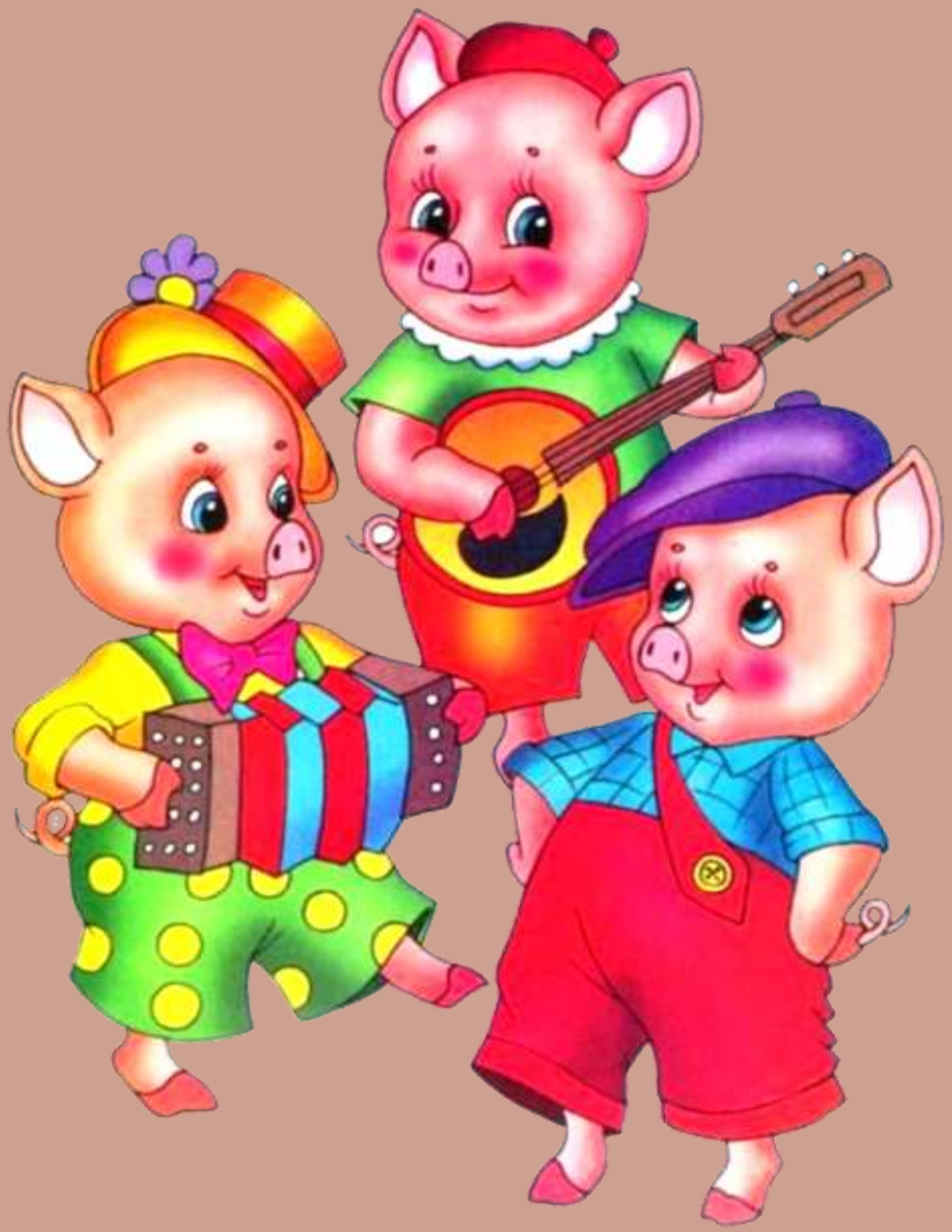

1

2

3

4

5

?

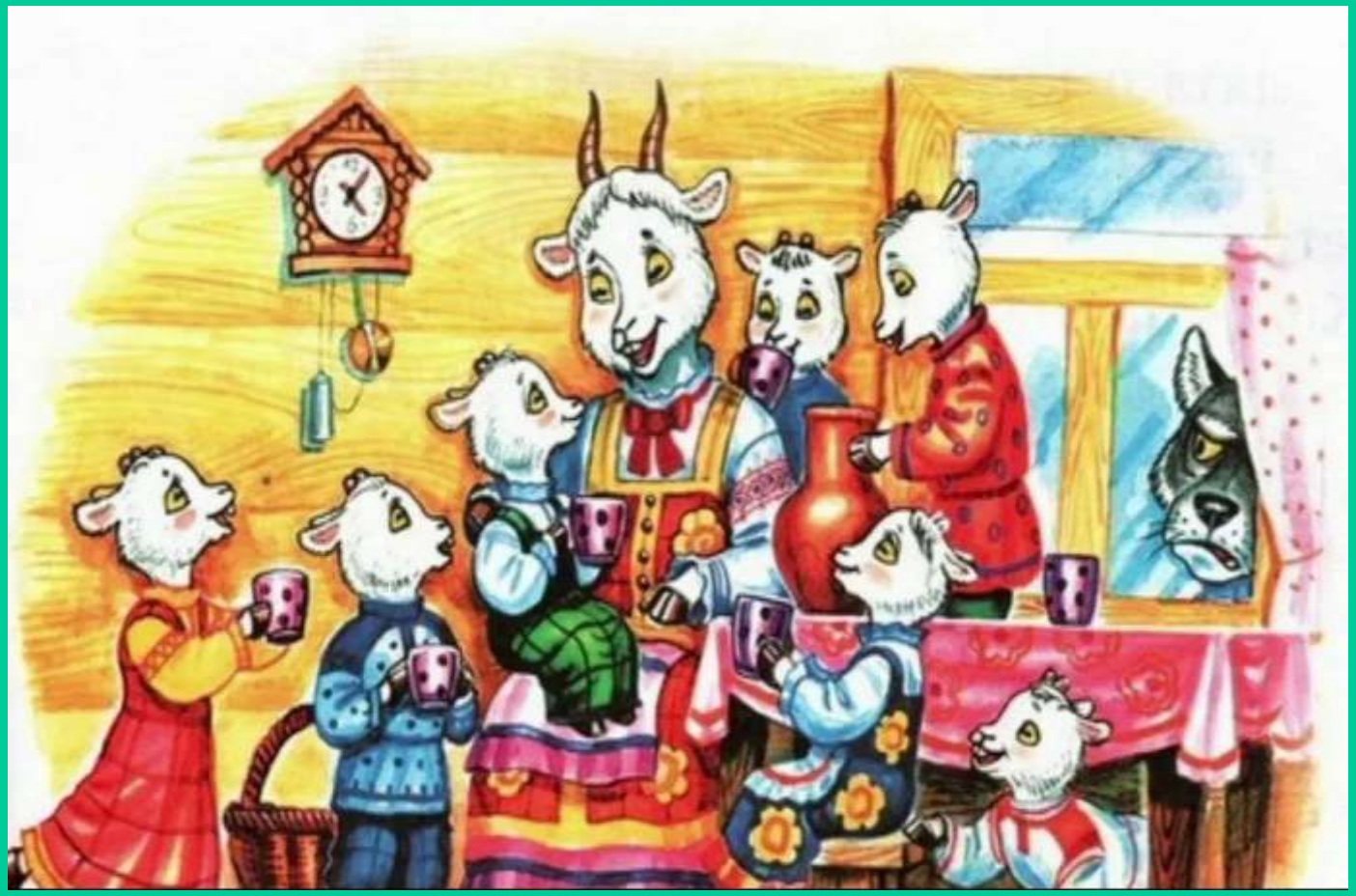

6

7

8

9

10

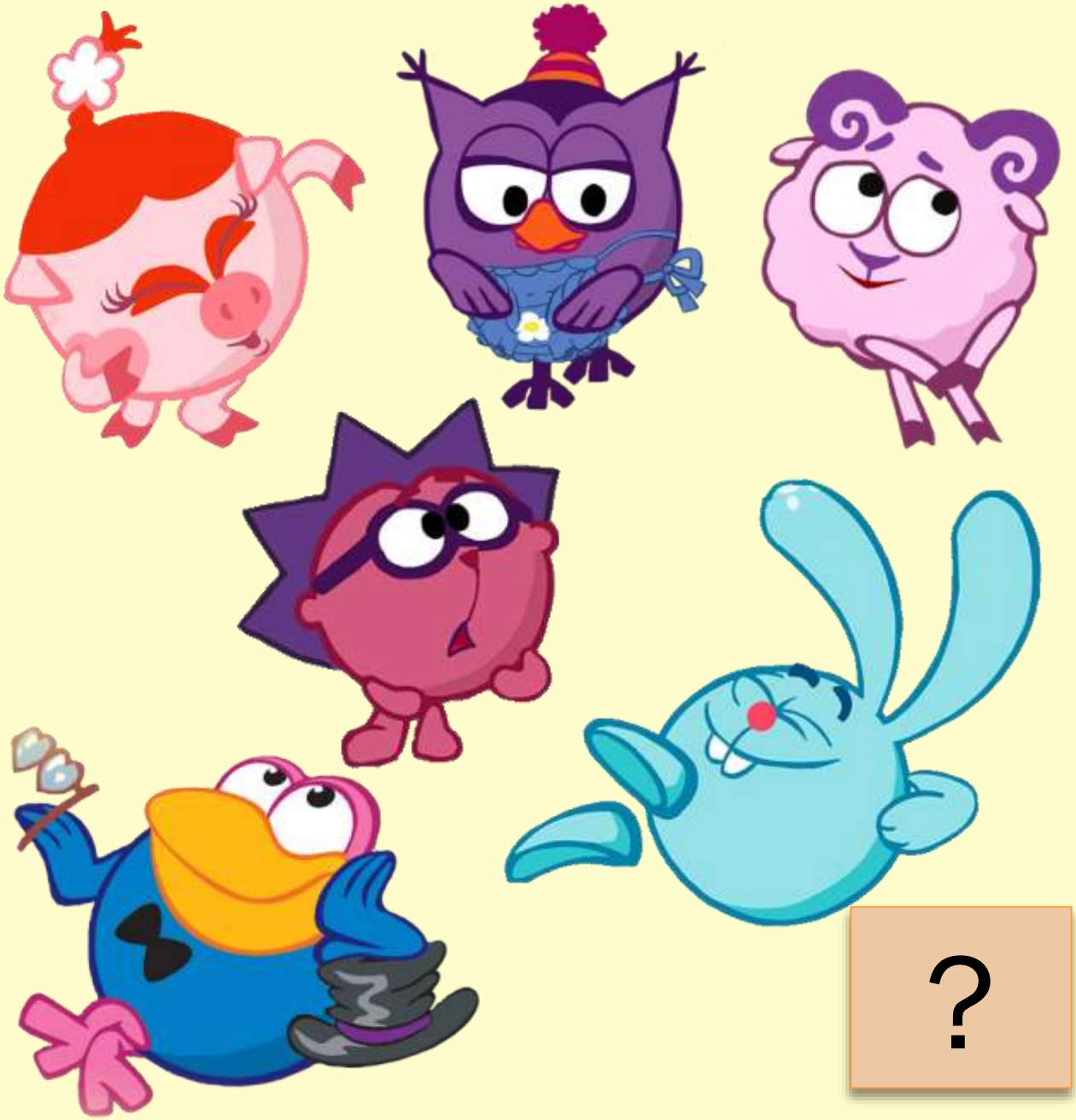

?

6

7

8

9

10

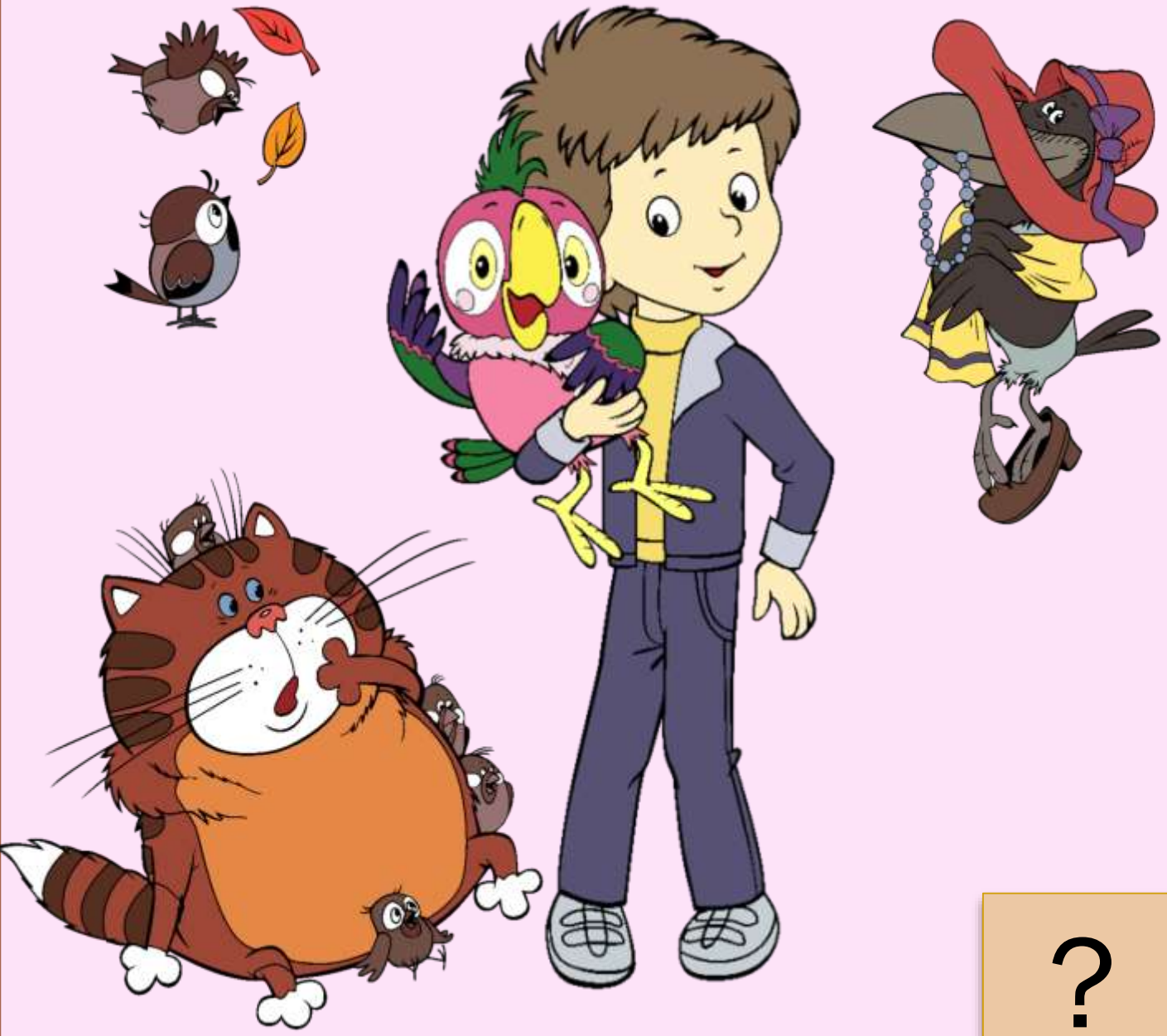

?

6

7

8

9

10

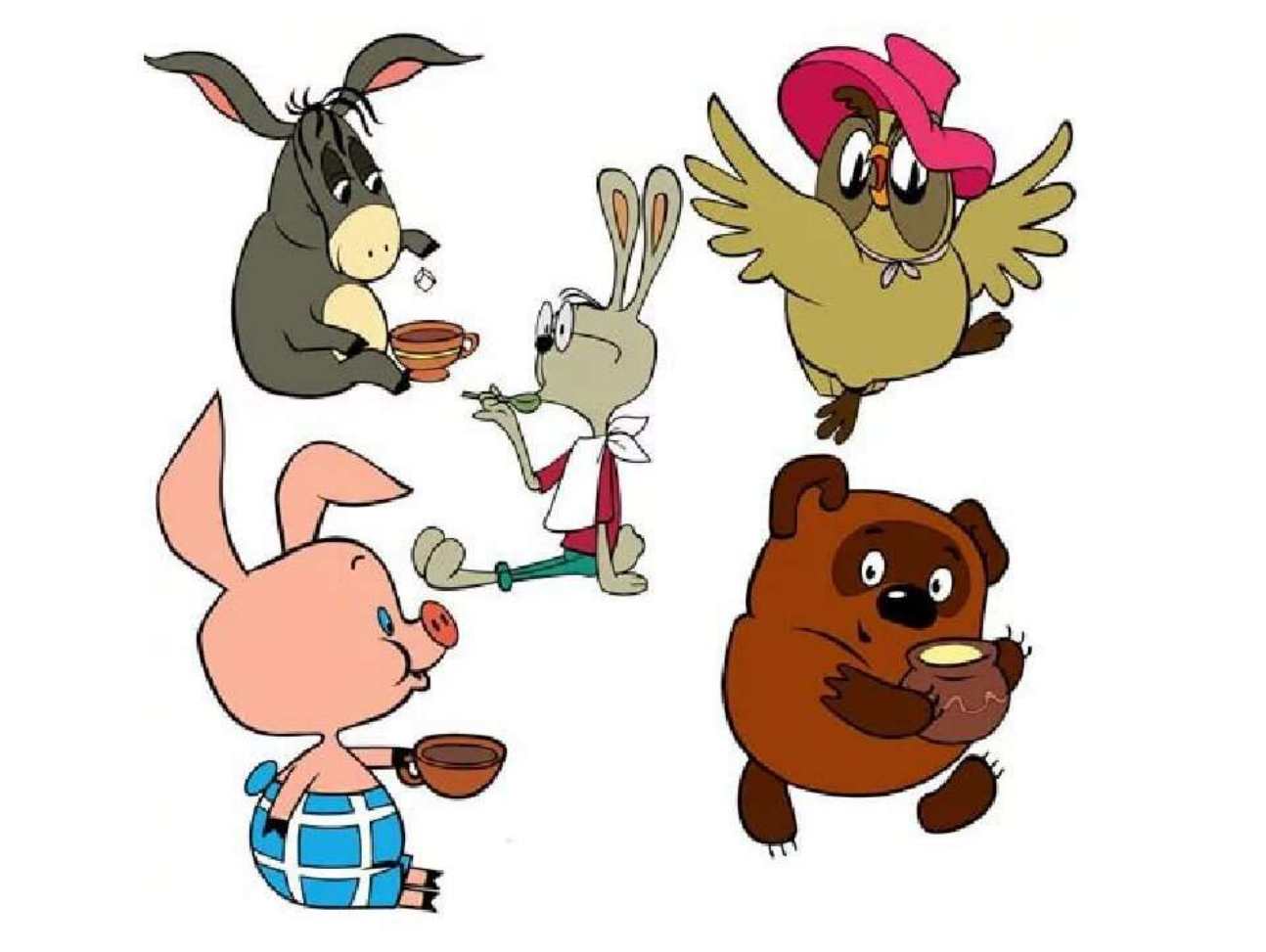

?

1

2

3

4

5

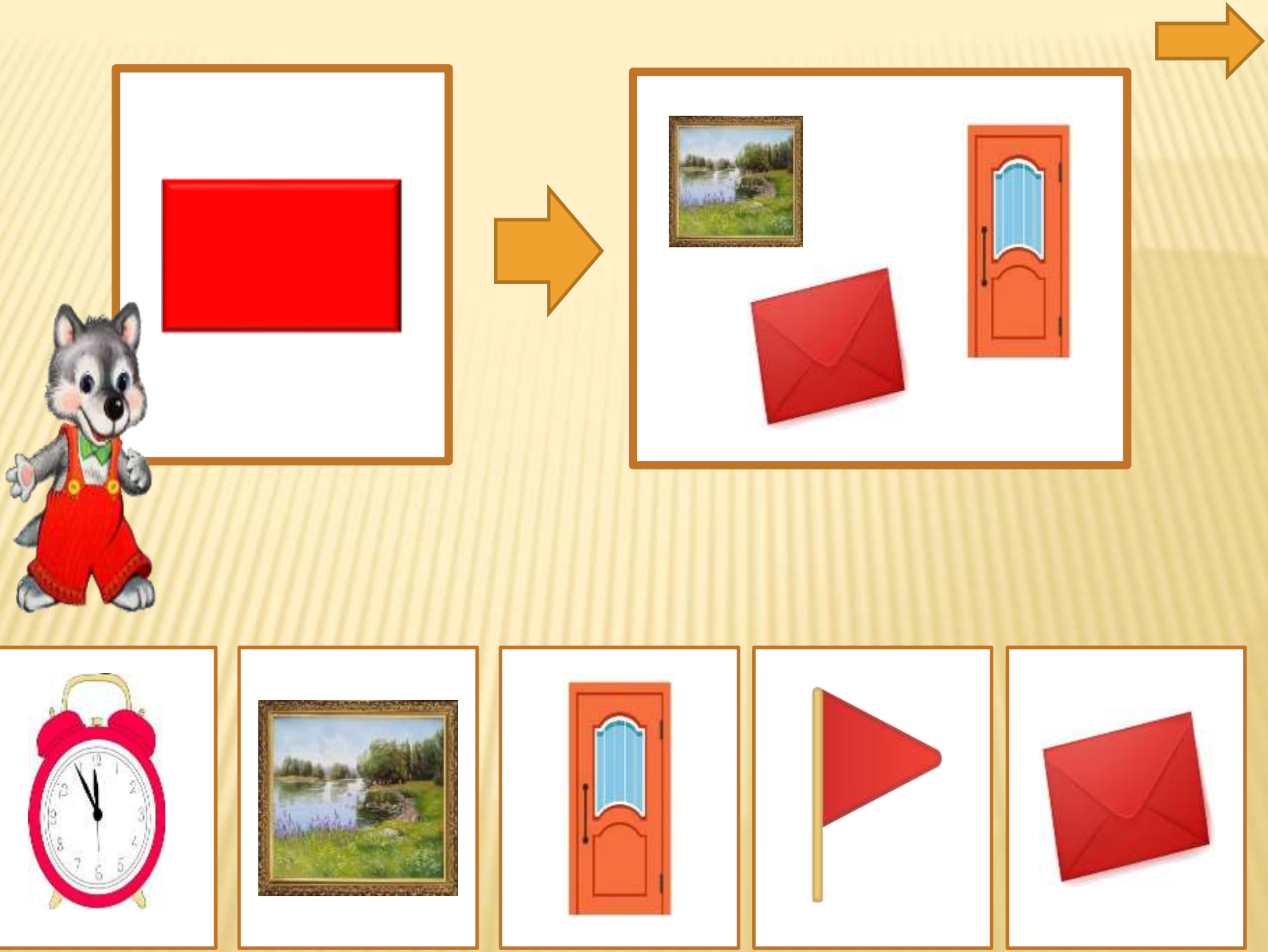

?

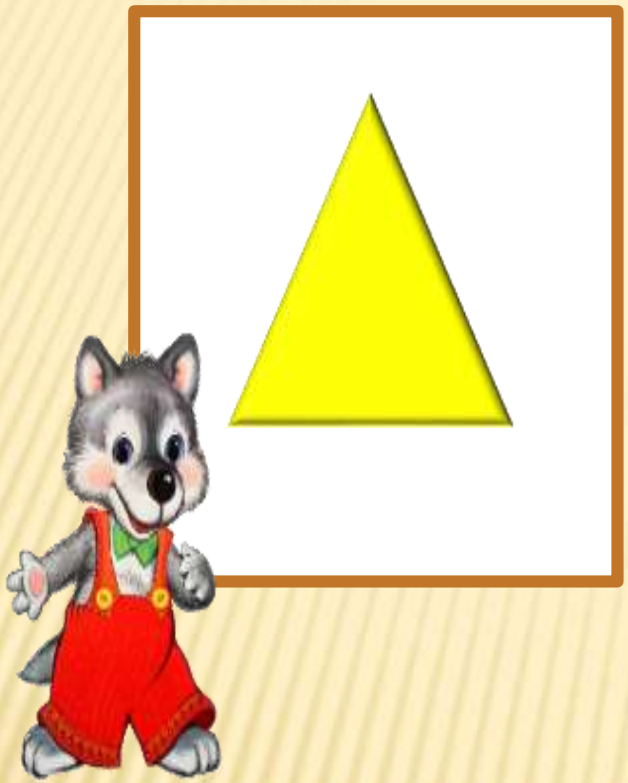

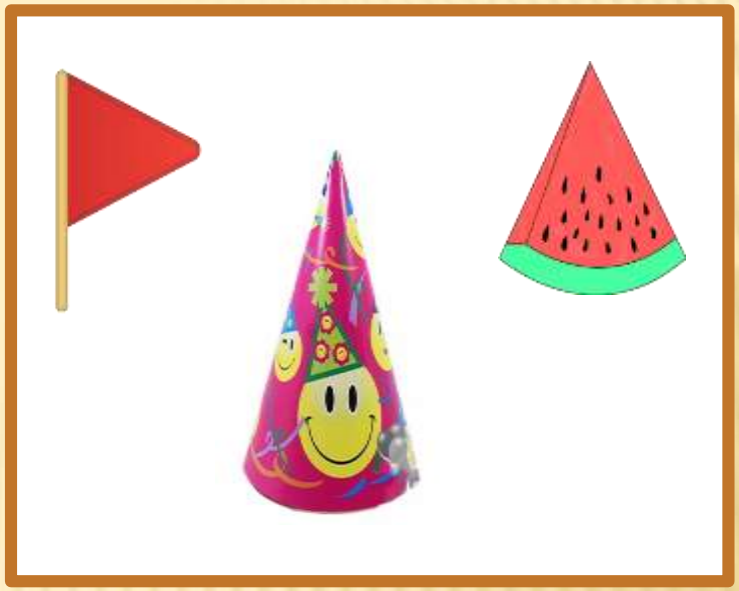

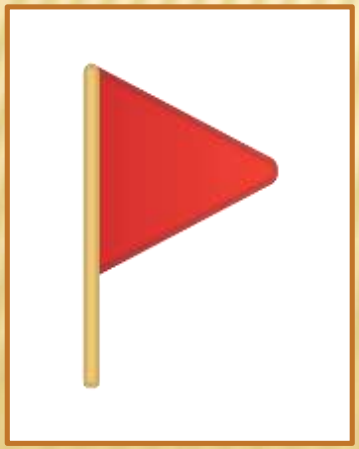

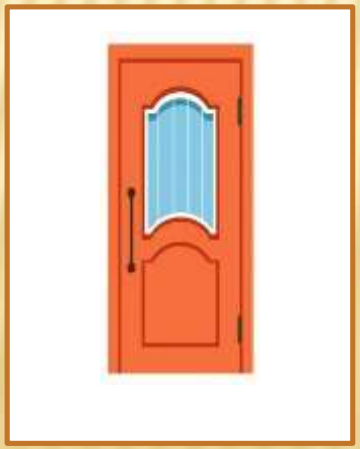

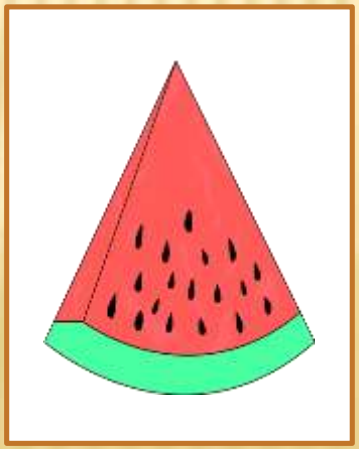

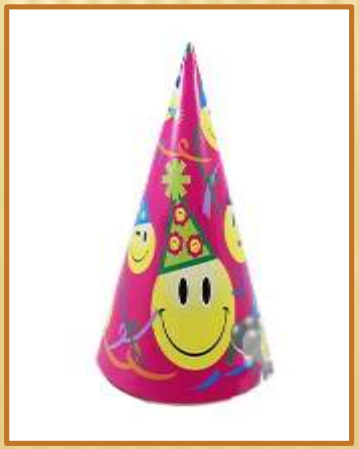

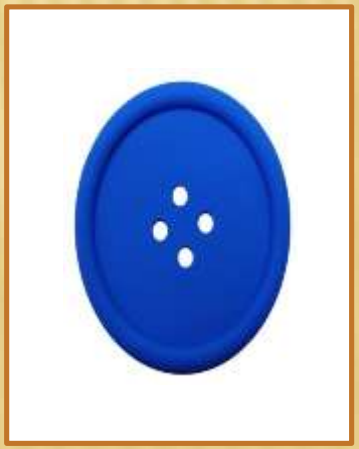

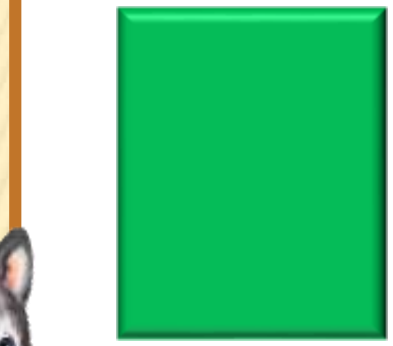

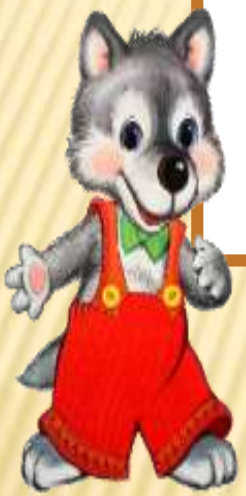

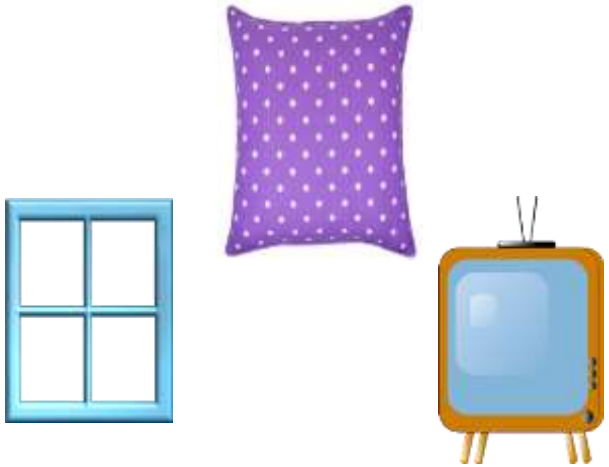

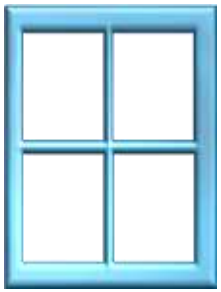

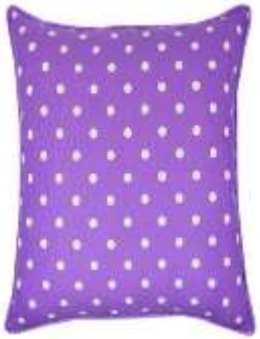

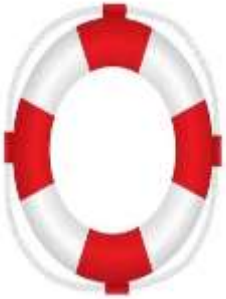

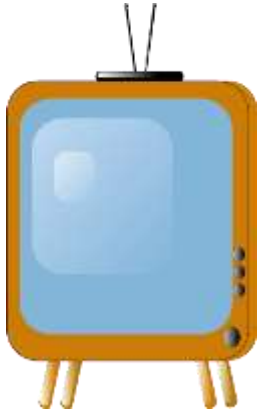

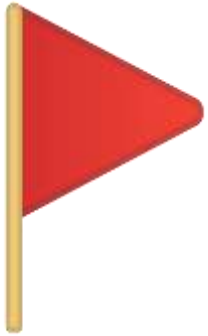

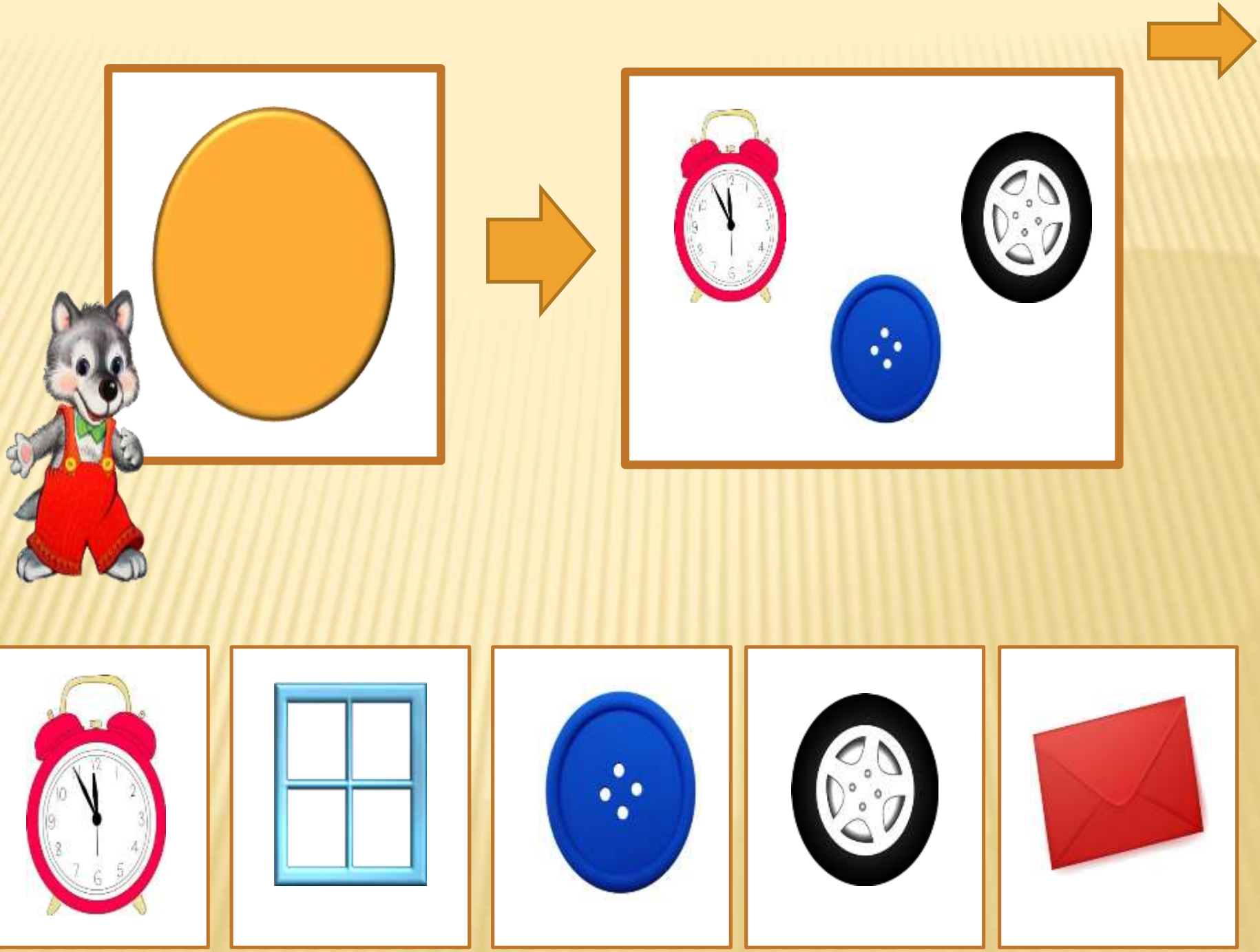

ЧТО НАХОДИТСЯ ВВЕРХУ СПРАВА?

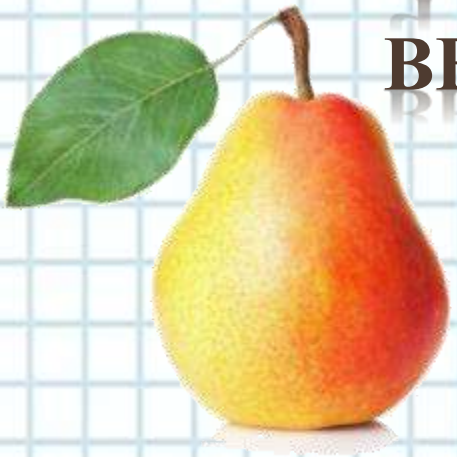

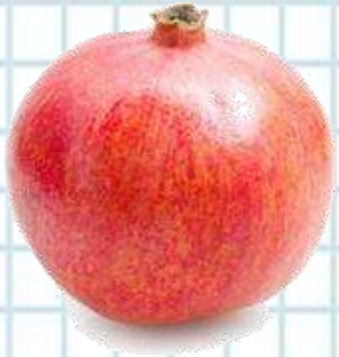

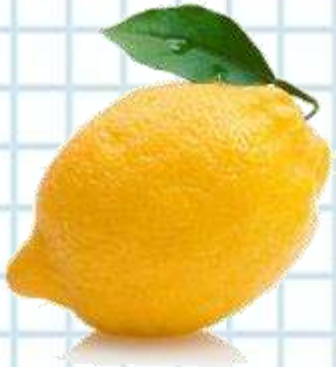

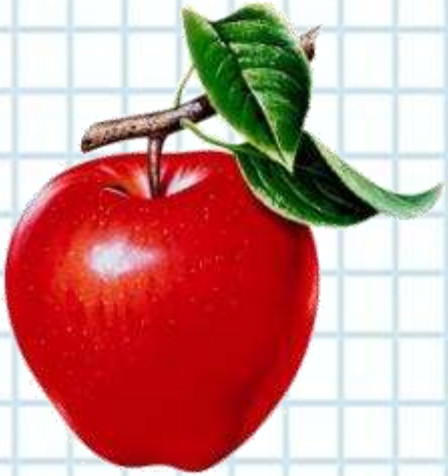

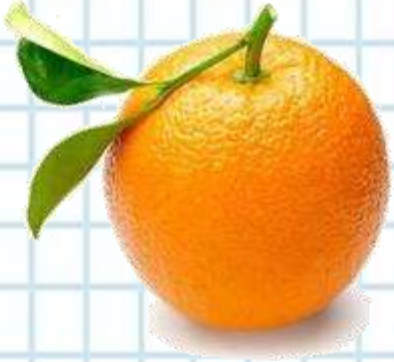

ЧТО НАХОДИТСЯ СЛЕВА ВНИЗУ?

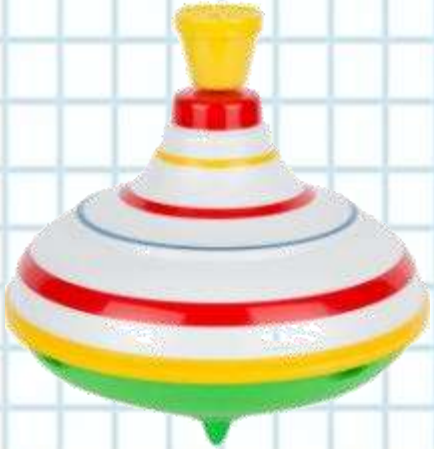

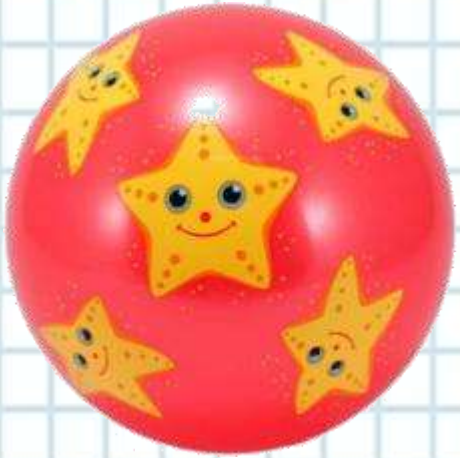

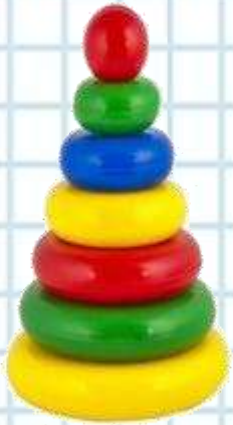

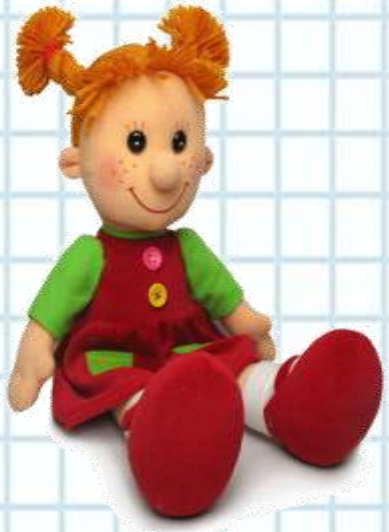

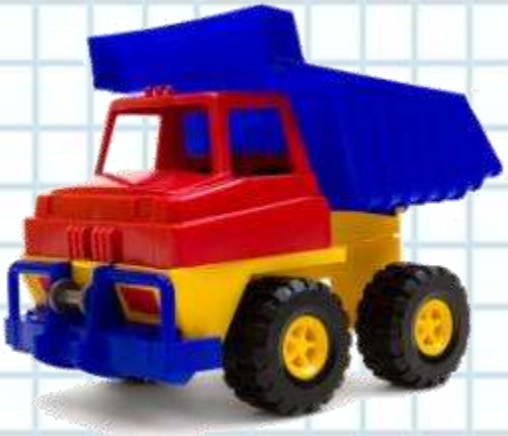

ЧТО НАХОДИТСЯ СЛЕВА ОТ КОРОВЫ?

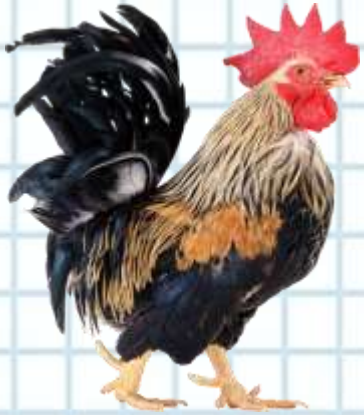

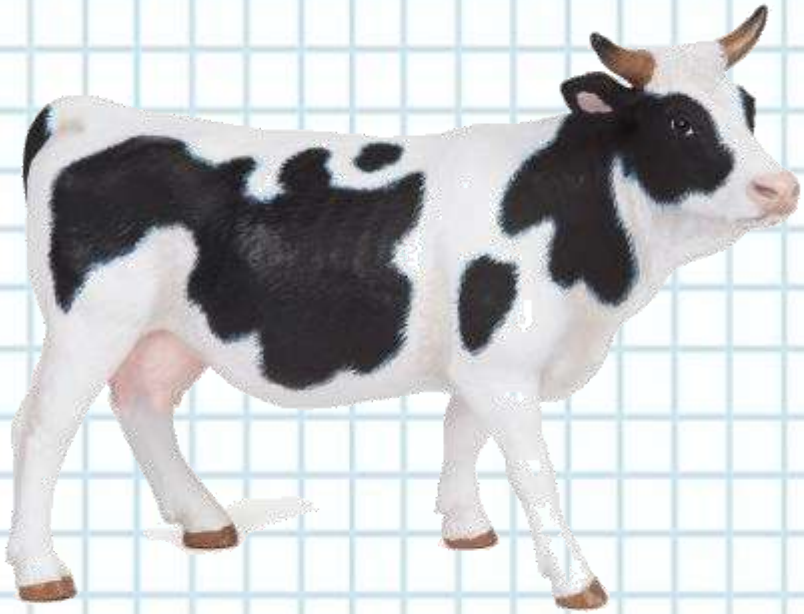

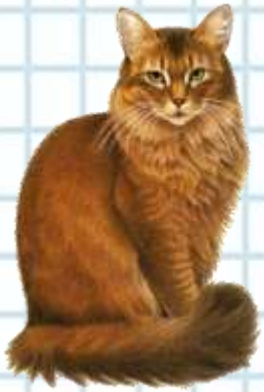

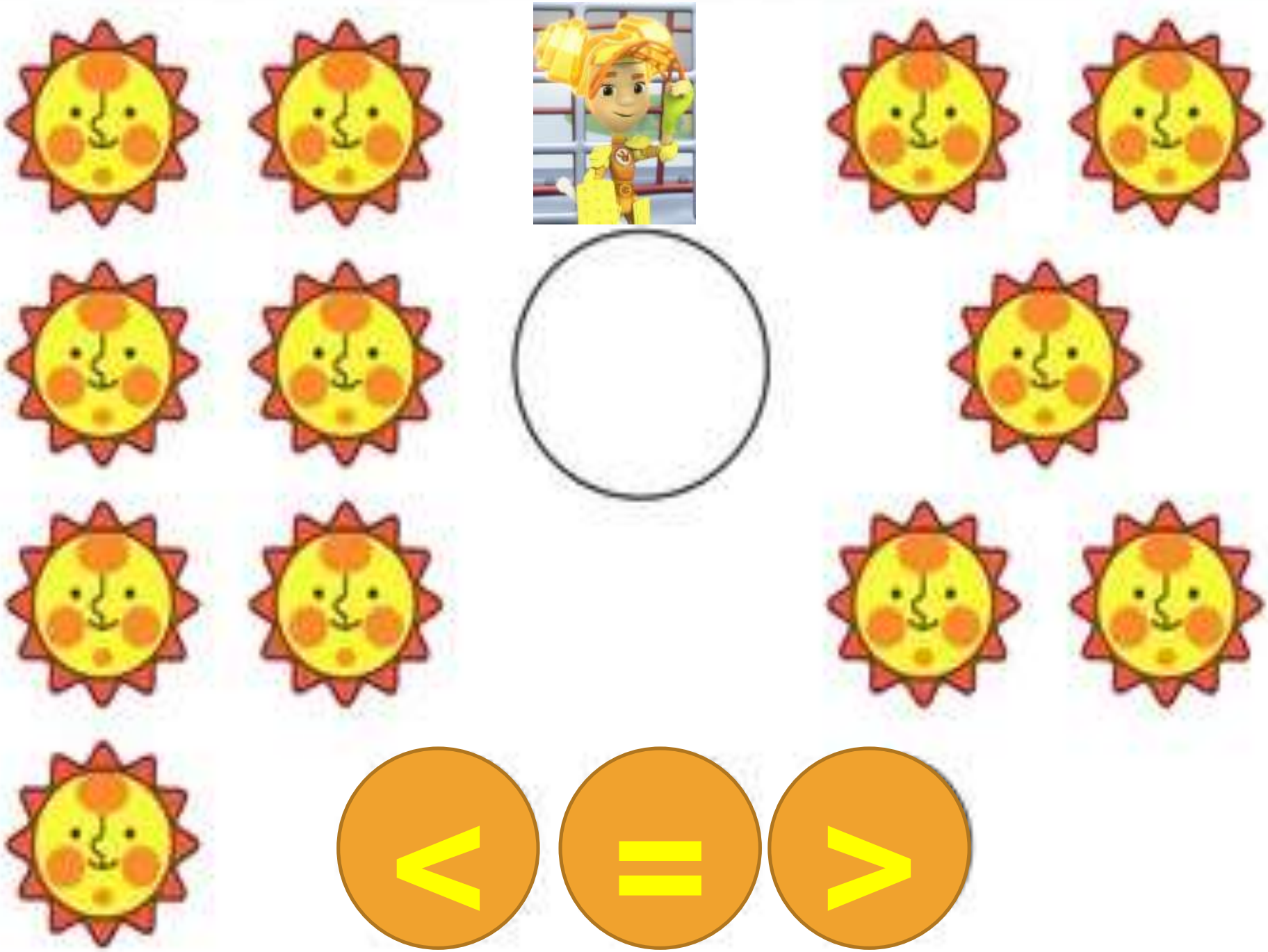

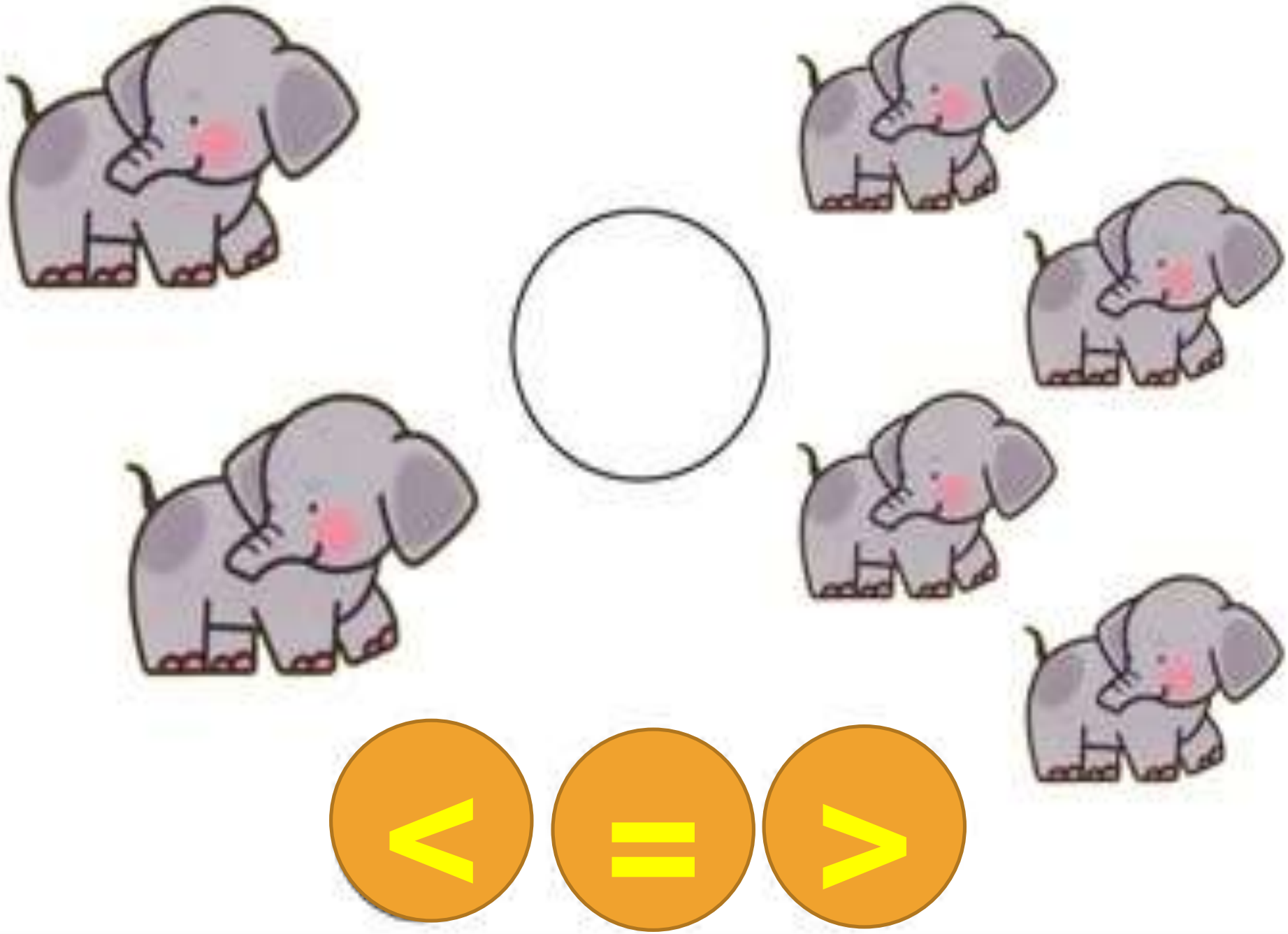

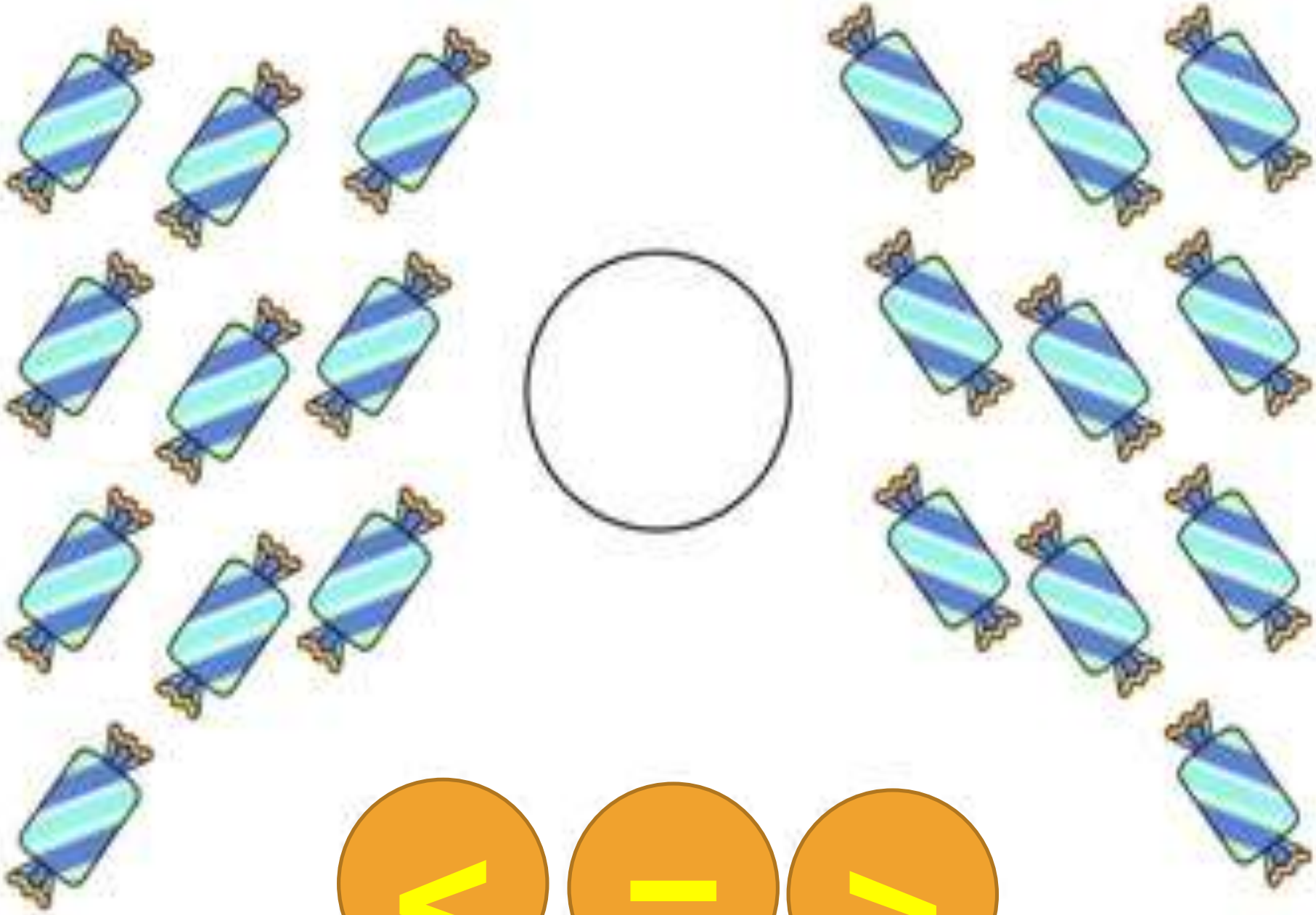

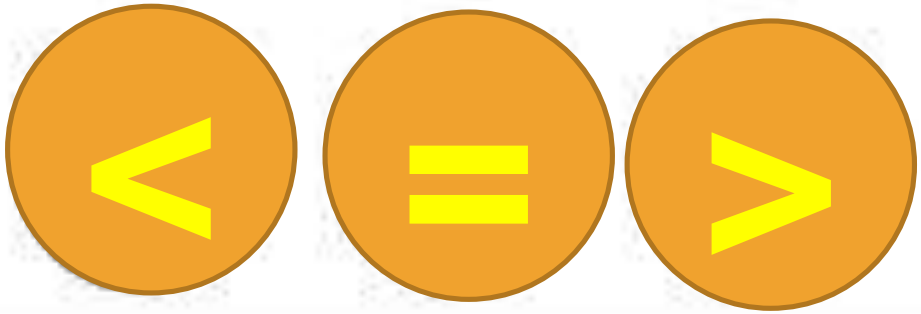

Выбери правильный ответ.

5

10

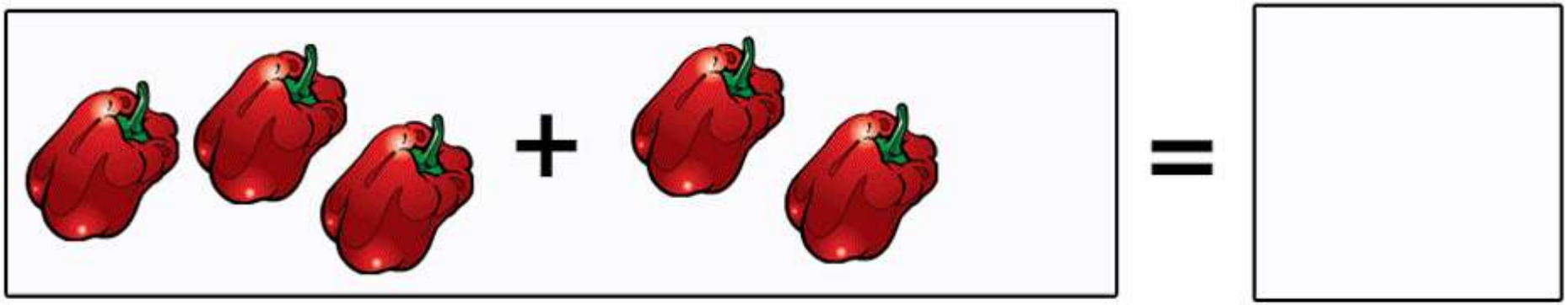

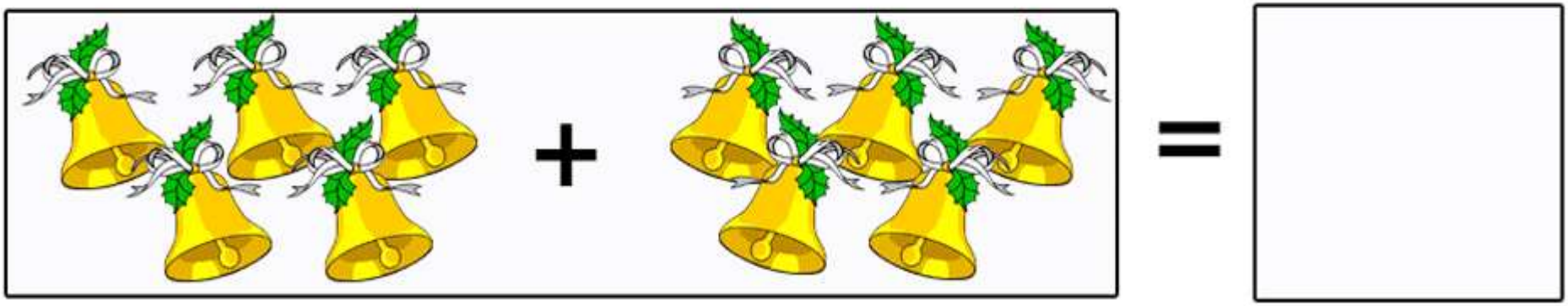

Выбери правильный ответ.

3

4

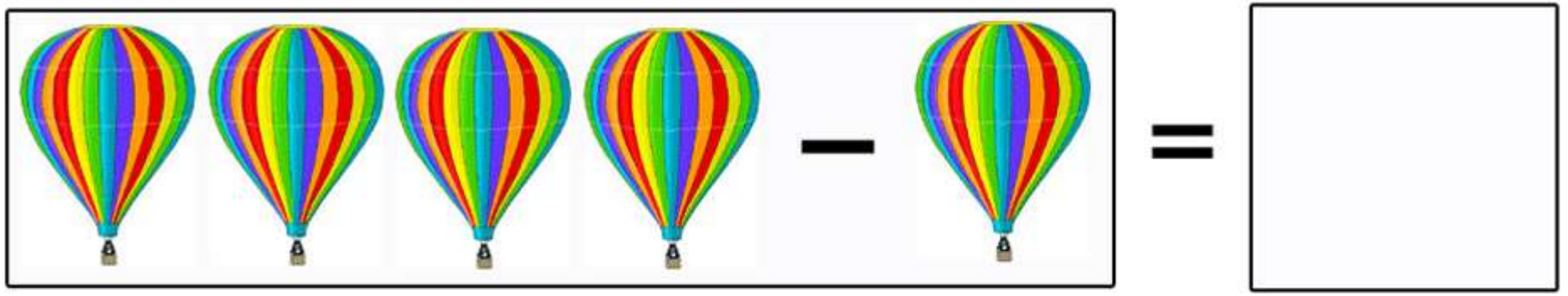

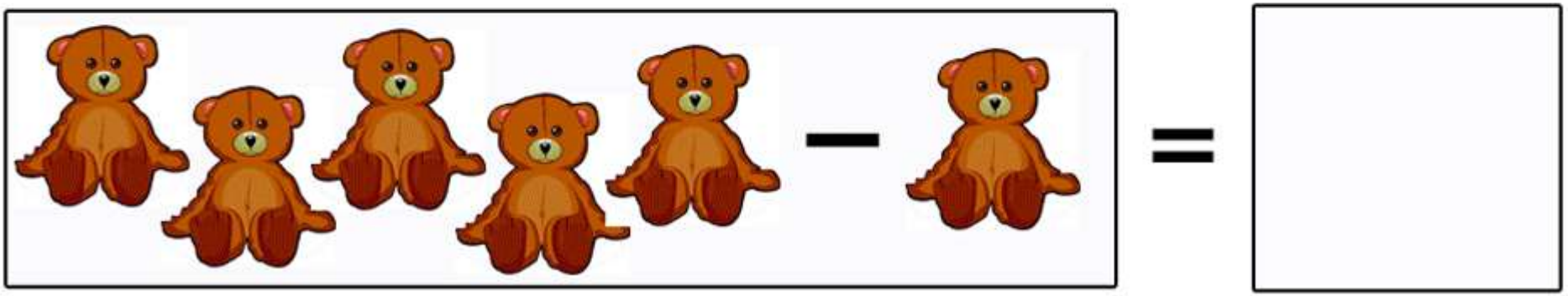

СКОЛЬКО ОСТАЛОСЬ КОНФЕТ?

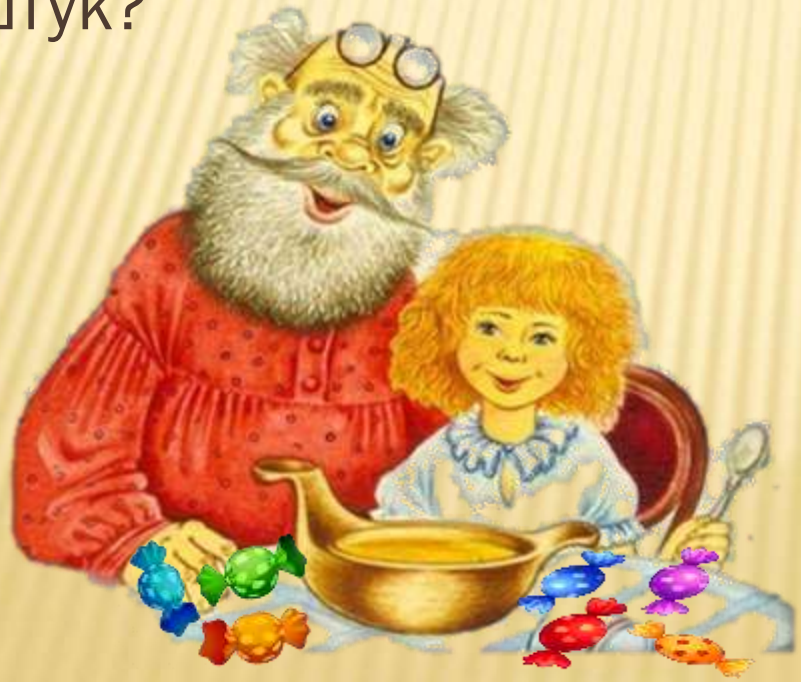

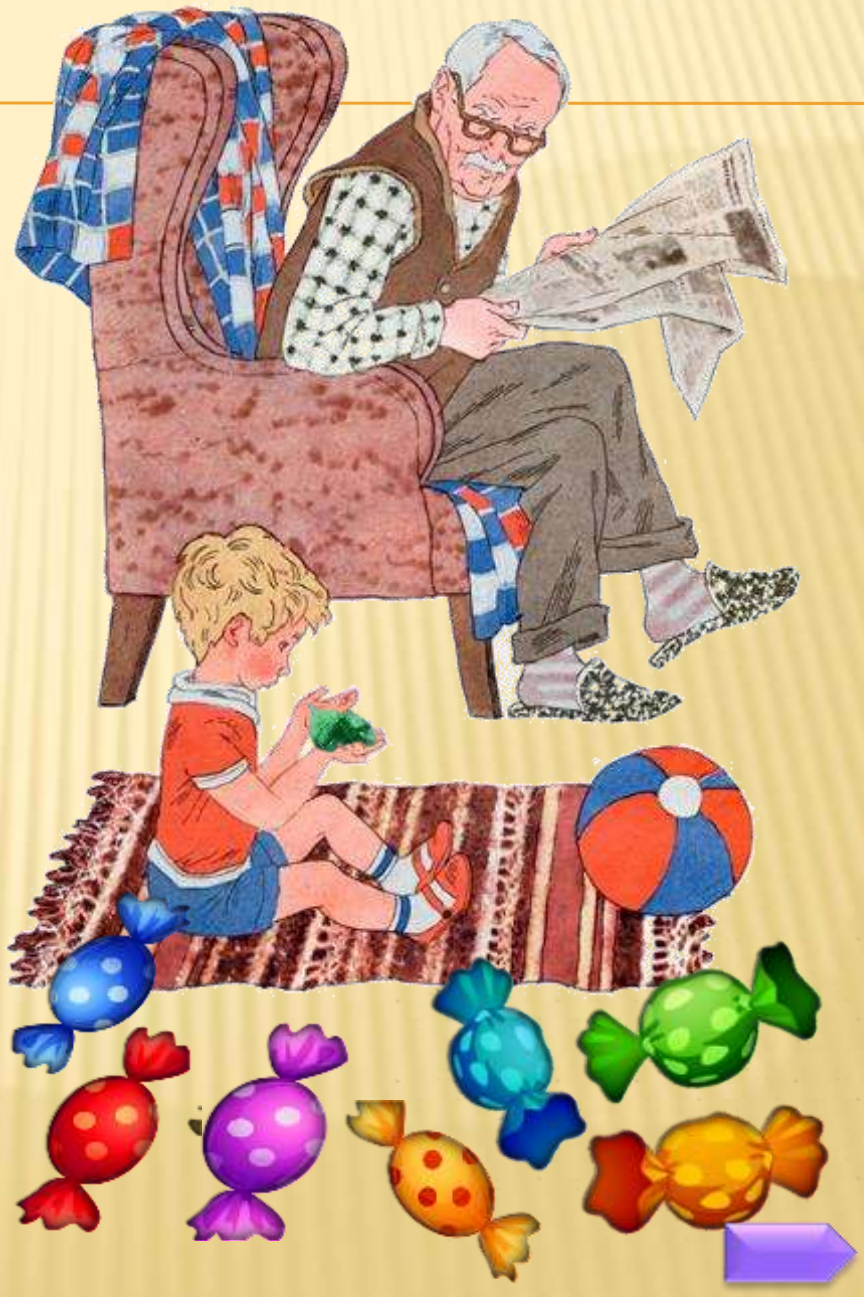

Внуку Шуре добрый дед
Дал вчера семь штук конфет.
Съел одну конфету внук.
Сколько же осталось штук?

Сколько кружек у моих подружек?

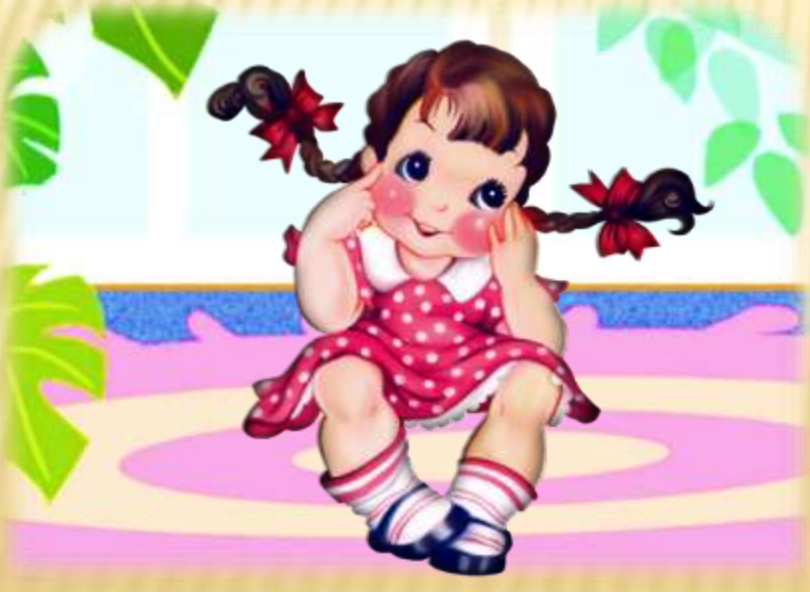

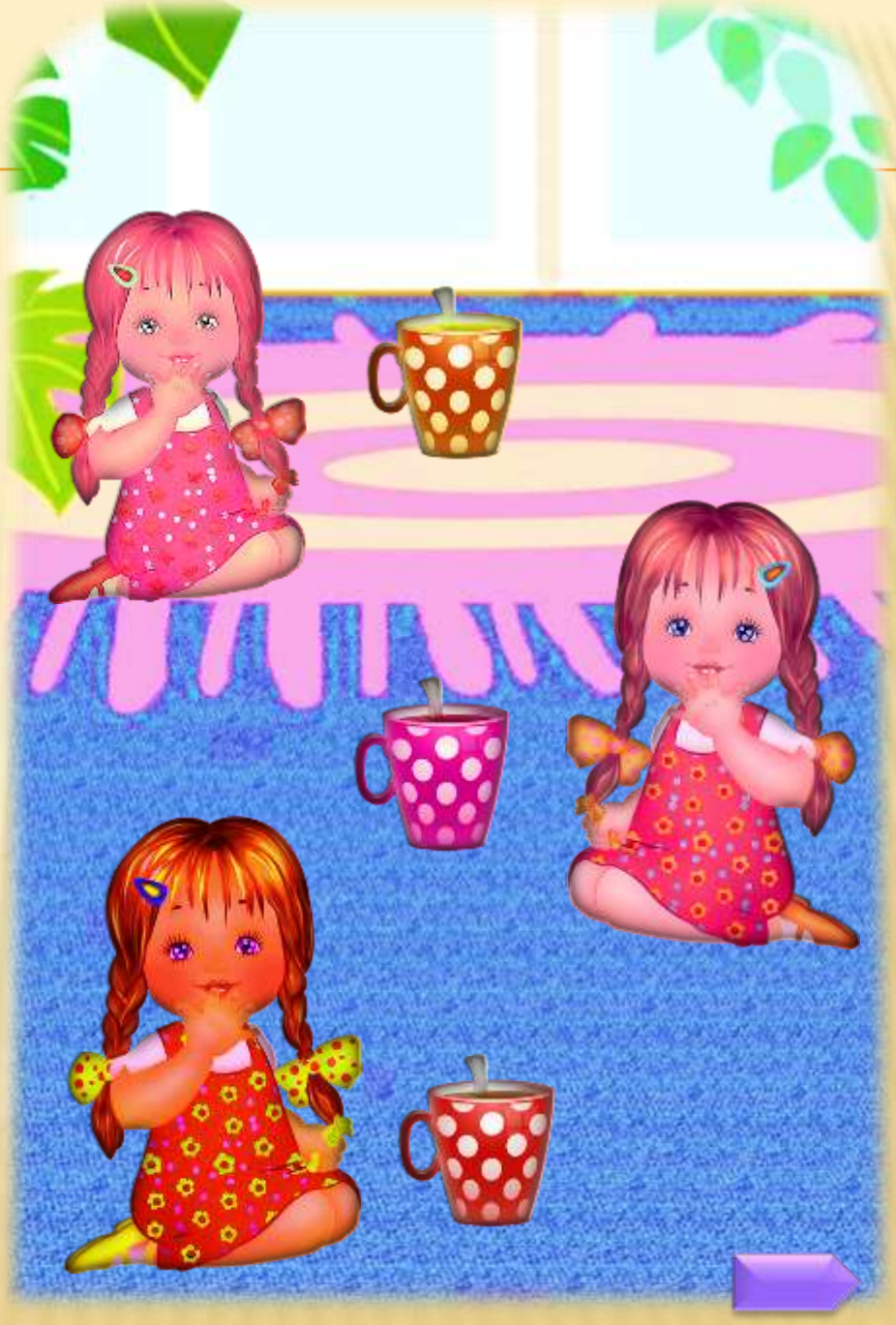

У меня есть три подружки,
У каждой по кружке.
Сколько кружек
У моих подружек?

СКОЛЬКО СТАЛО ЩЕНЯТ?

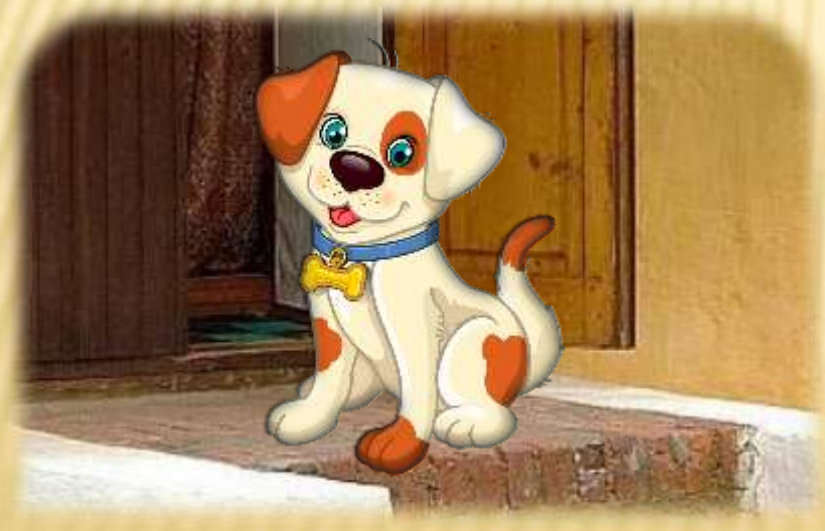

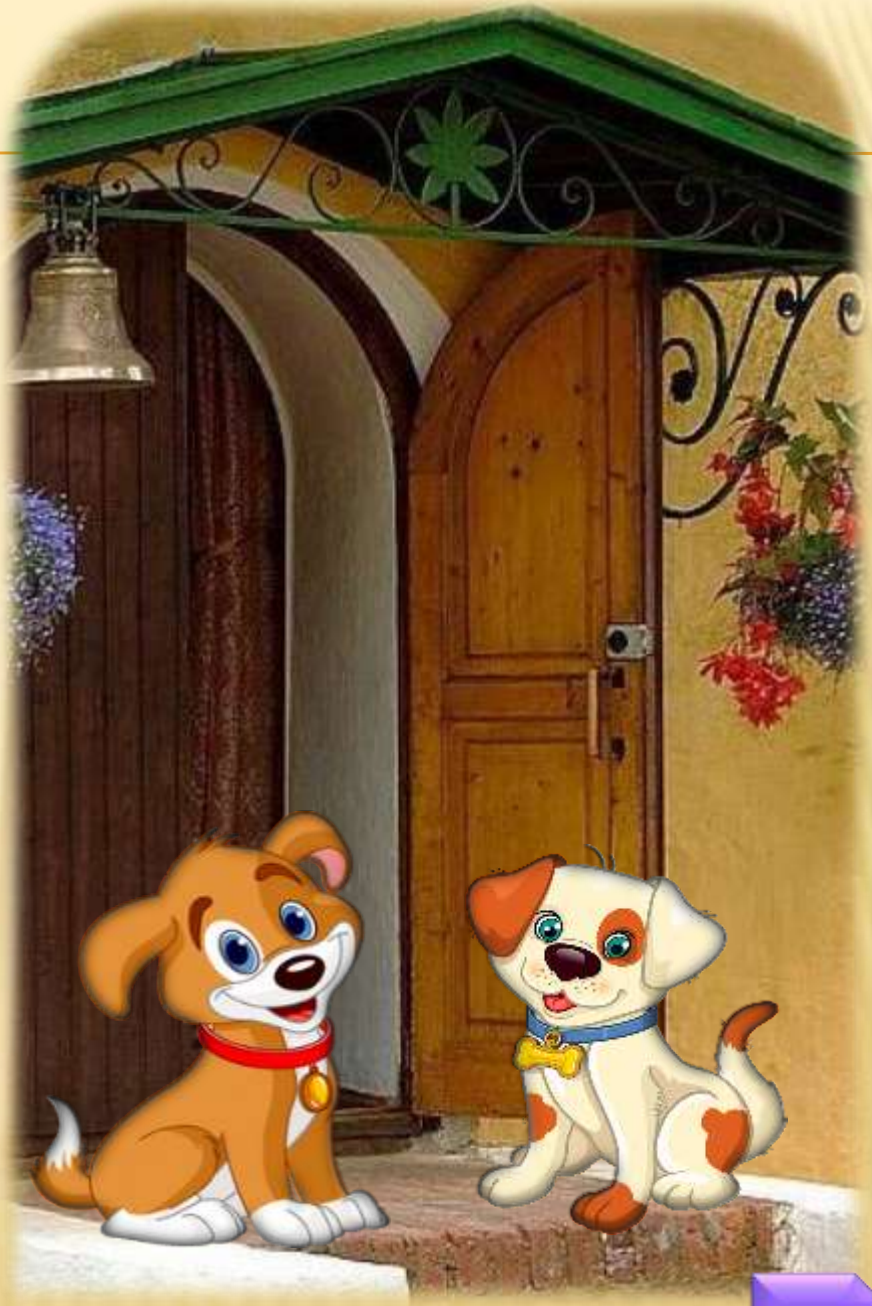

На крыльце сидит щенок,
Греет свой пушистый бок.
Прибежал ещё один
И уселся рядом с ним.

Спасибо за внимание!
Будьте здоровы!

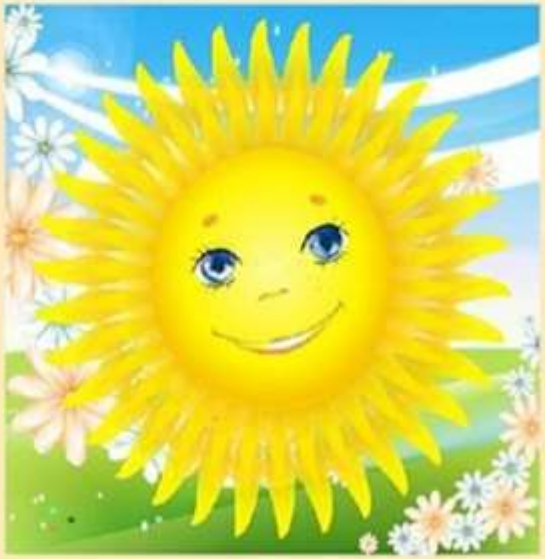

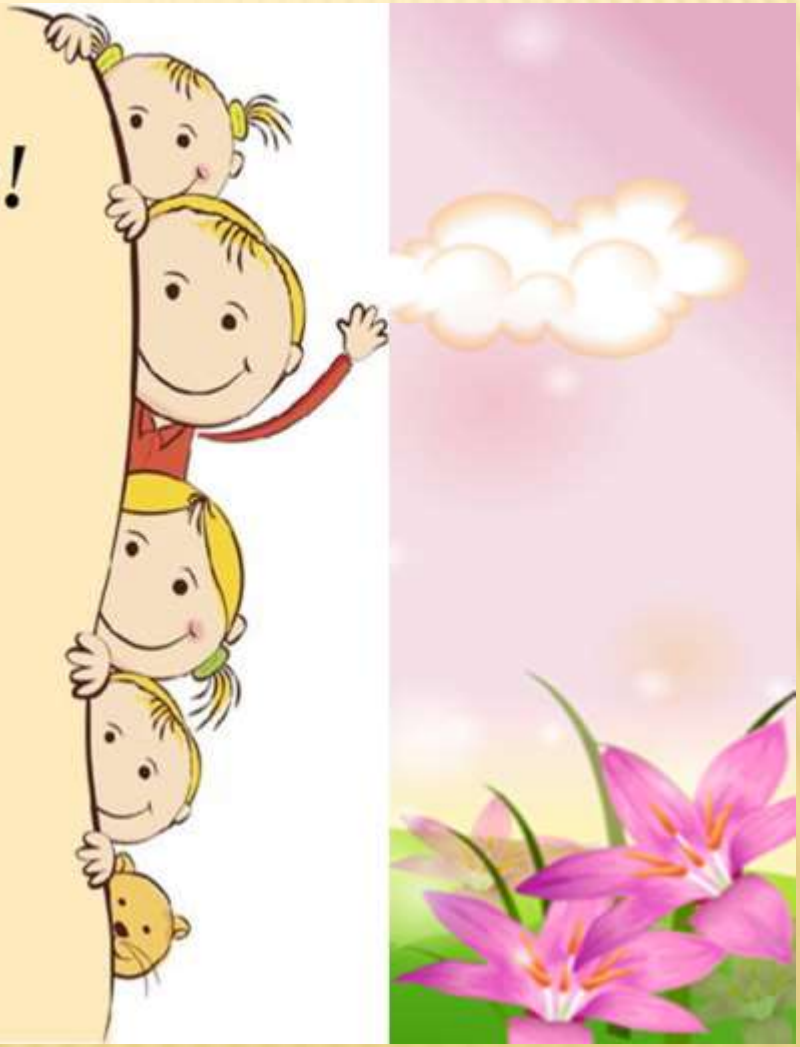